Labyrinthe des additions

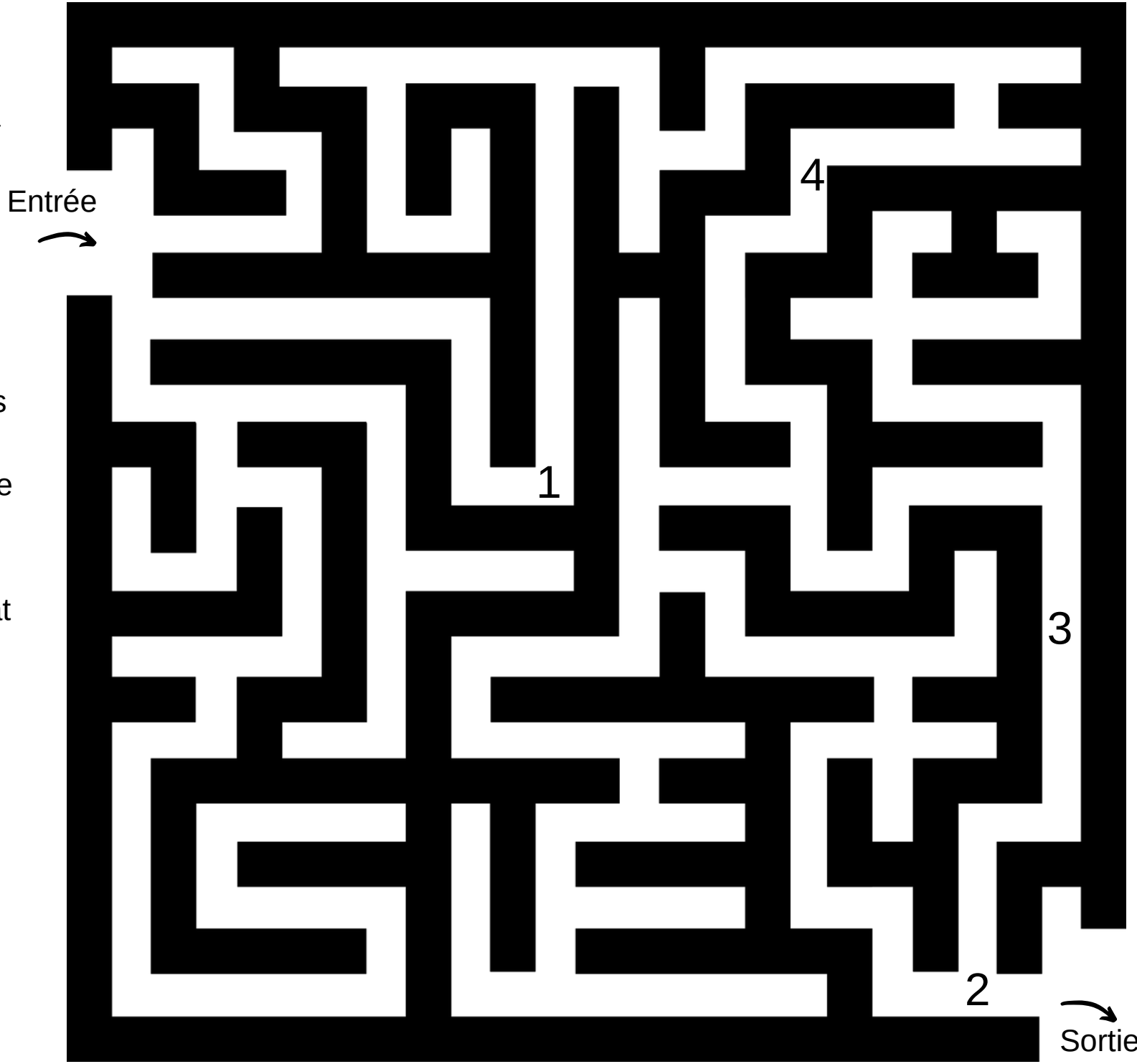

Trouve le chemin vers la sortie du labyrinthe.

Additionne les nombres que tu as croisés le long de ton parcours et note le résultat ci-dessous :

..+..+..+..
=...

Labyrinthe des additions

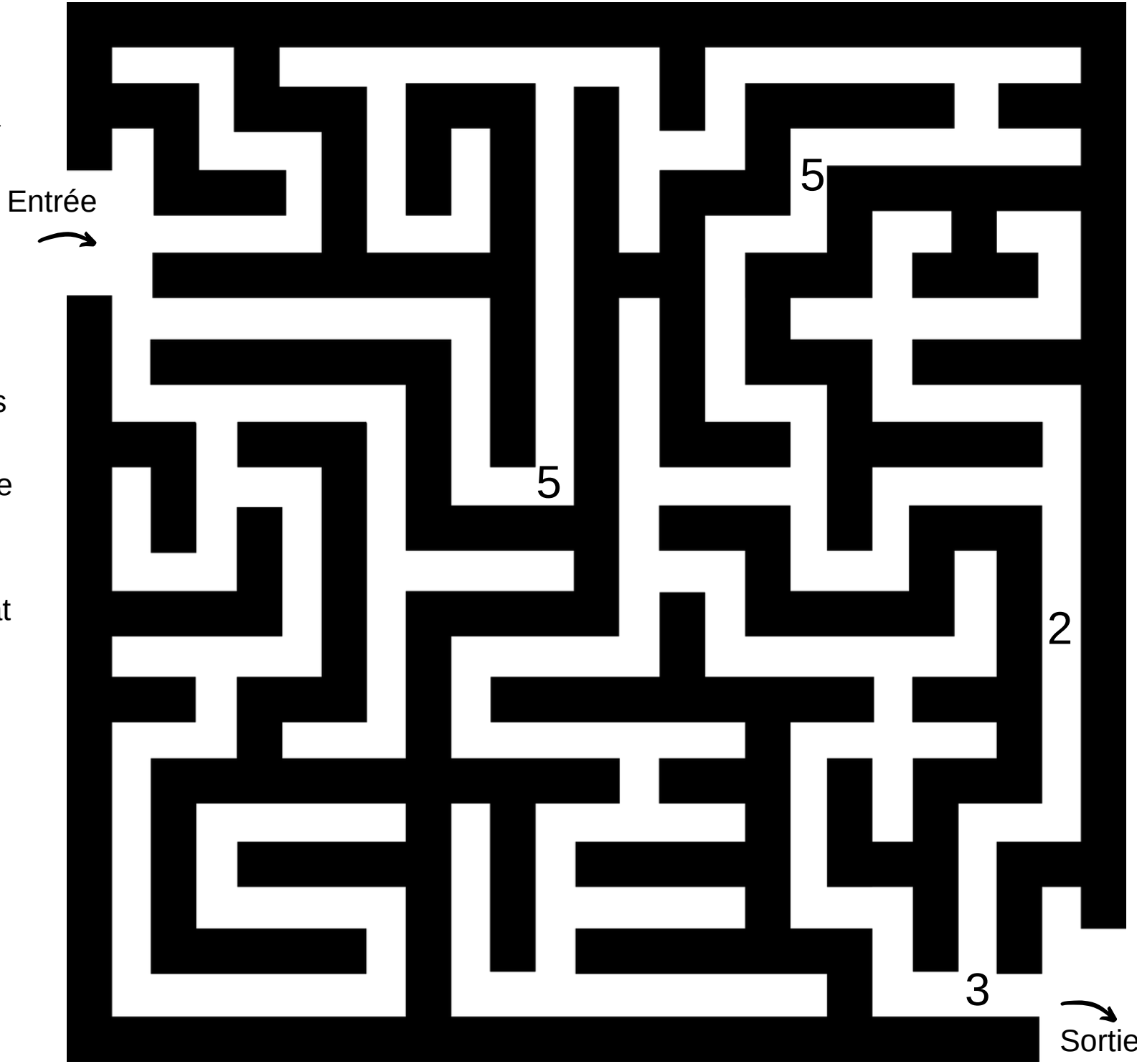

Trouve le chemin vers la sortie du labyrinthe.

Additionne les nombres que tu as croisés le long de ton parcours et note le résultat ci-dessous :

..+..+..+..
=...

Labyrinthe des additions

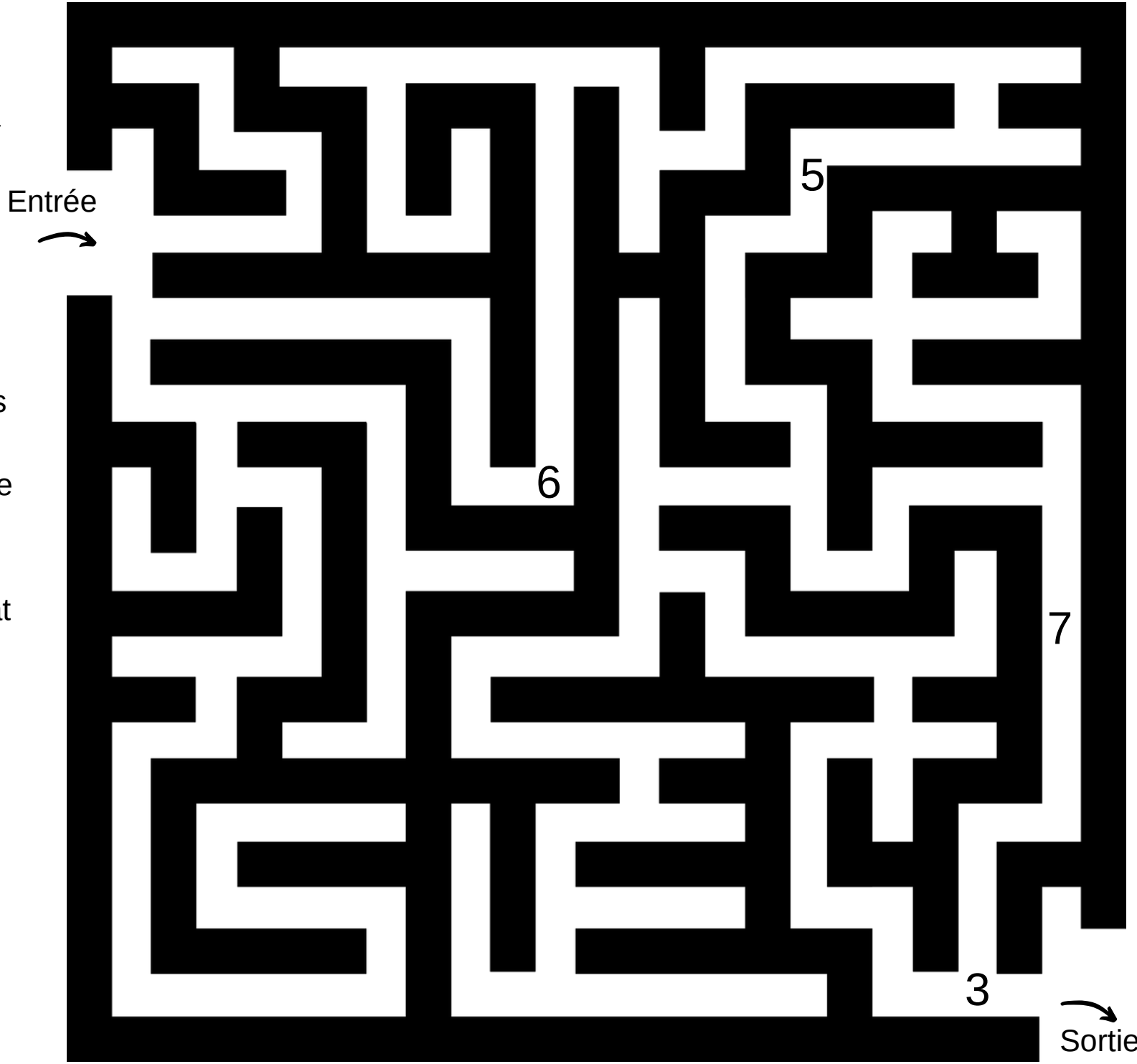

Trouve le chemin vers la sortie du labyrinthe.

Additionne les nombres que tu as croisés le long de ton parcours et note le résultat ci-dessous :

..+..+..+..
=...

Labyrinthe des additions

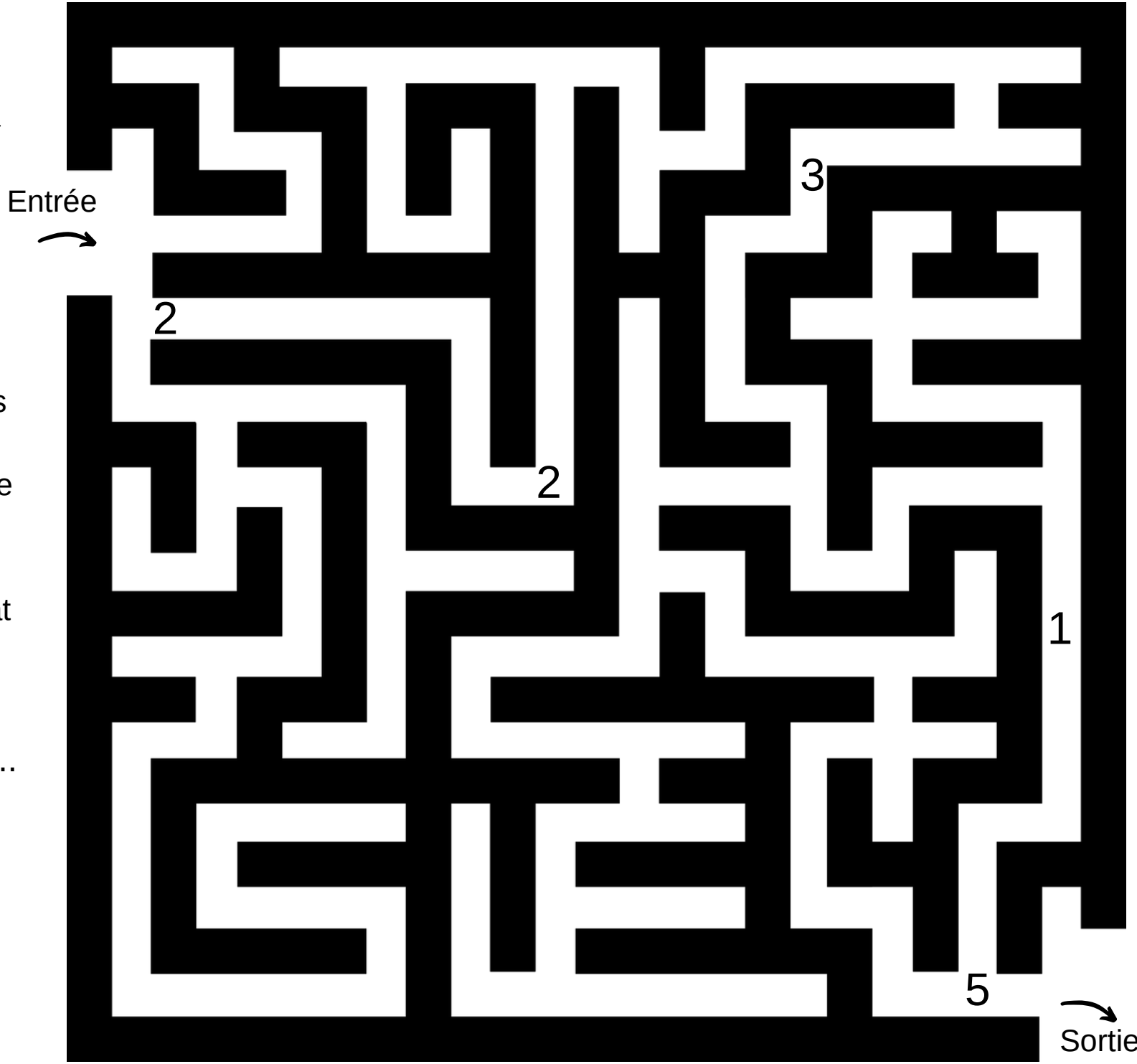

Trouve le chemin vers la sortie du labyrinthe.

Additionne les nombres que tu as croisés le long de ton parcours et note le résultat ci-dessous :

..+..+..+..+..
=...

Labyrinthe des additions

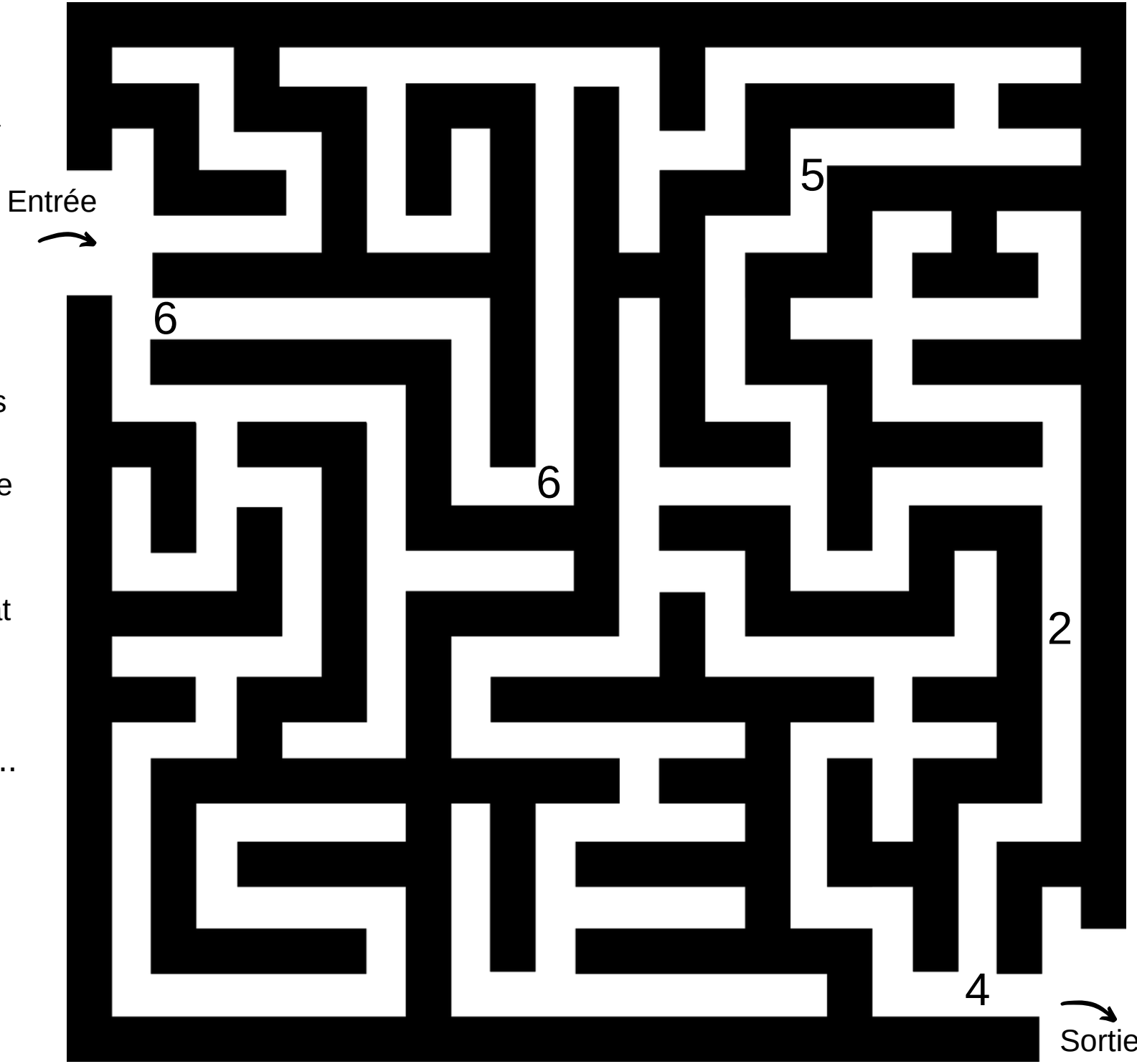

Trouve le chemin vers la sortie du labyrinthe.

Additionne les nombres que tu as croisés le long de ton parcours et note le résultat ci-dessous :

..+..+..+..+..
=...

Labyrinthe des additions

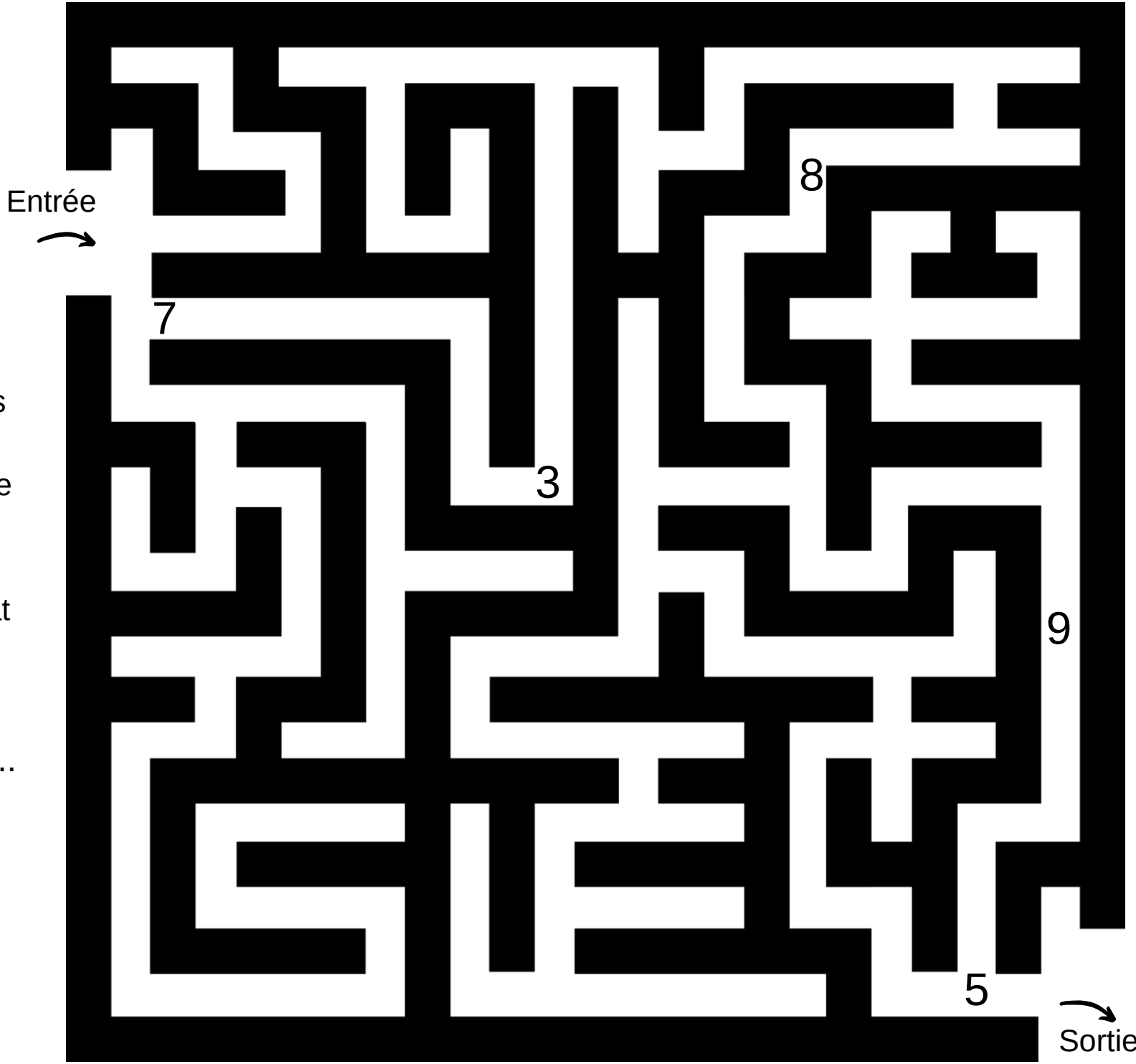

Trouve le chemin vers la sortie du labyrinthe.

Additionne les nombres que tu as croisés le long de ton parcours et note le résultat ci-dessous :

..+..+..+..+..
=...

Labyrinthe des additions

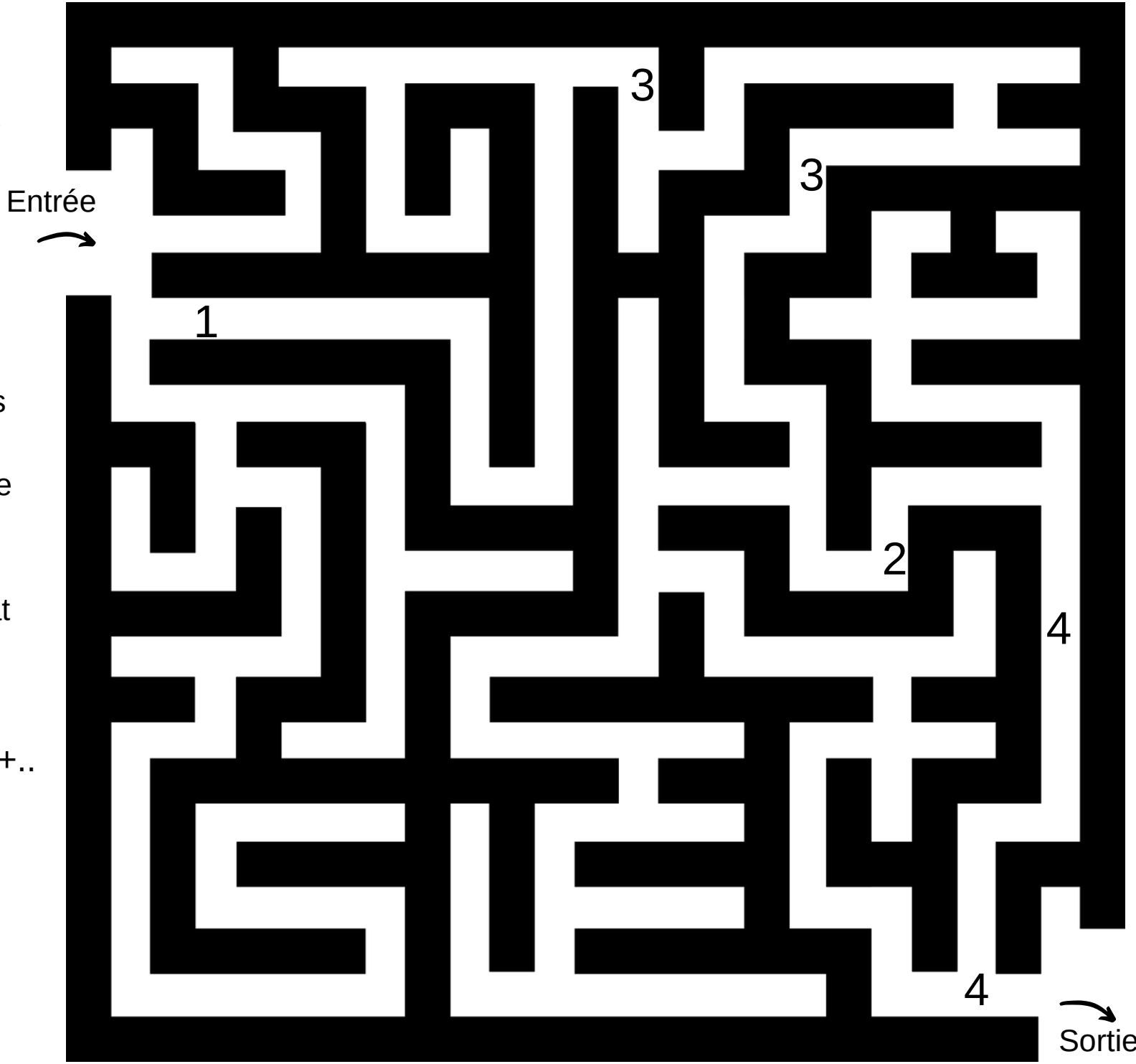

Trouve le chemin vers la sortie du labyrinthe.

Additionne les nombres que tu as croisés le long de ton parcours et note le résultat ci-dessous :

..+..+..+..+..+..
=...

Labyrinthe des additions

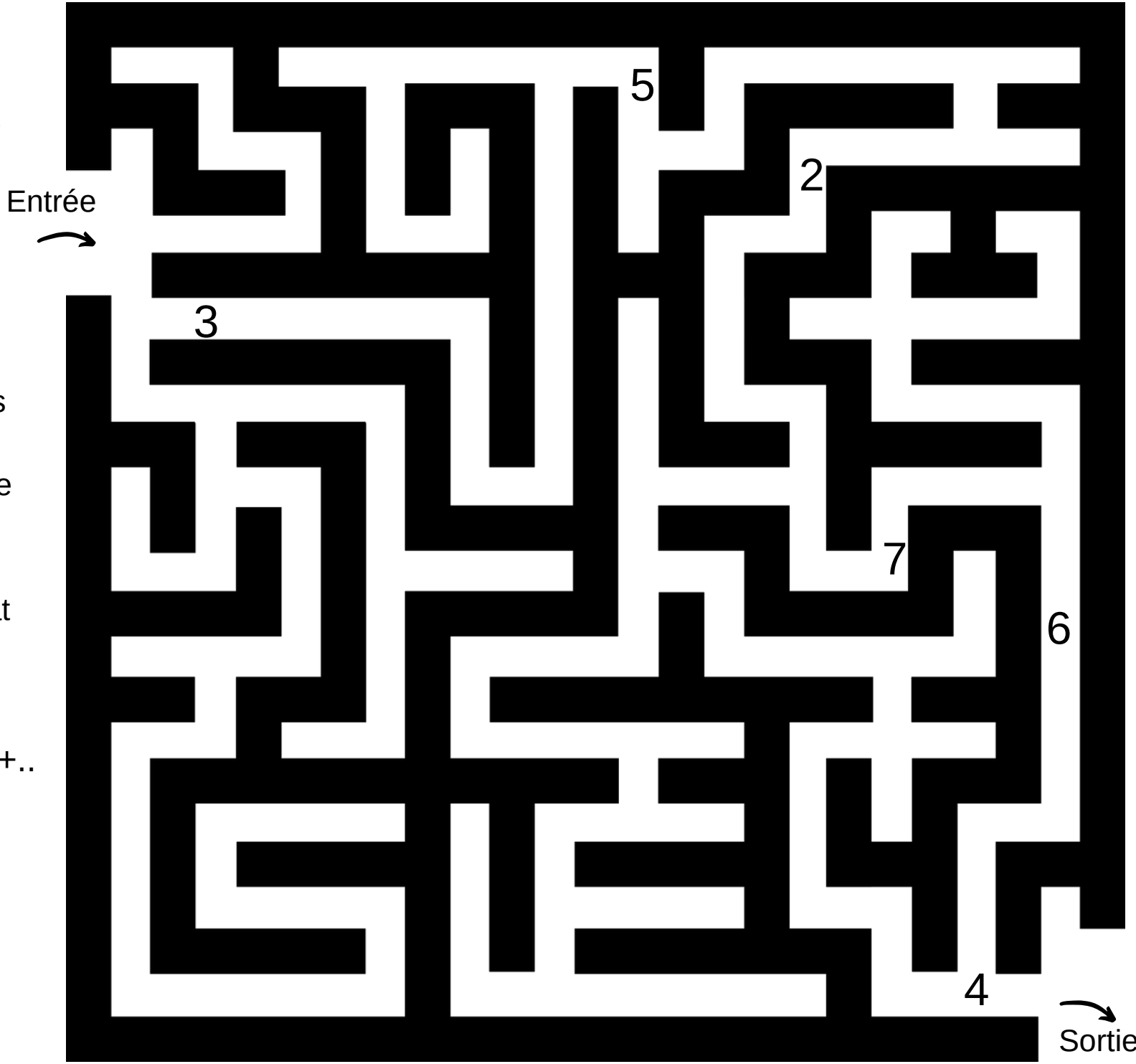

Trouve le chemin vers la sortie du labyrinthe.

Additionne les nombres que tu as croisés le long de ton parcours et note le résultat ci-dessous :

..+..+..+..+..+..
=...

Labyrinthe des additions

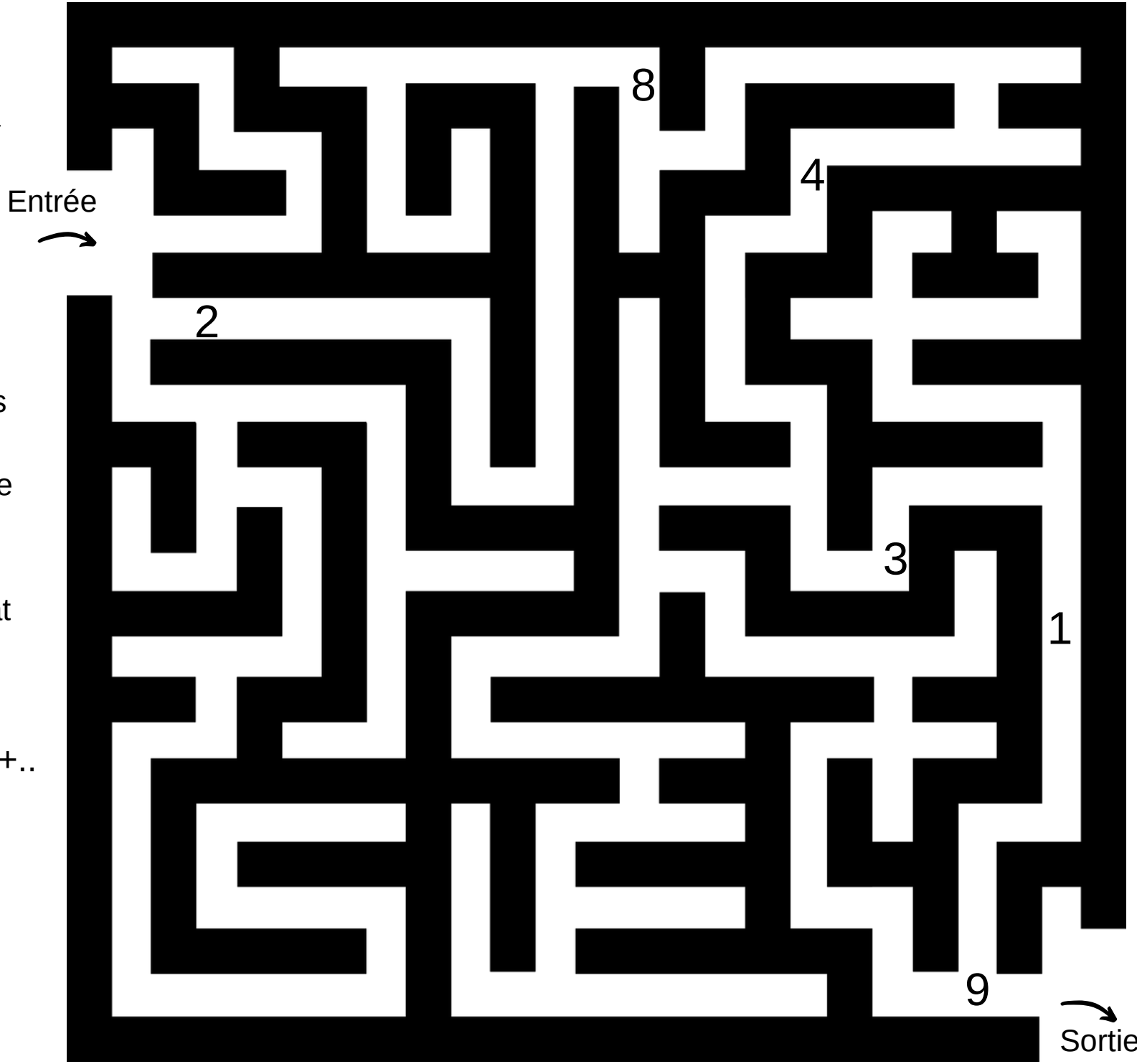

Trouve le chemin vers la sortie du labyrinthe.

Additionne les nombres que tu as croisés le long de ton parcours et note le résultat ci-dessous :

..+..+..+..+..+..
=...

Labyrinthe des additions

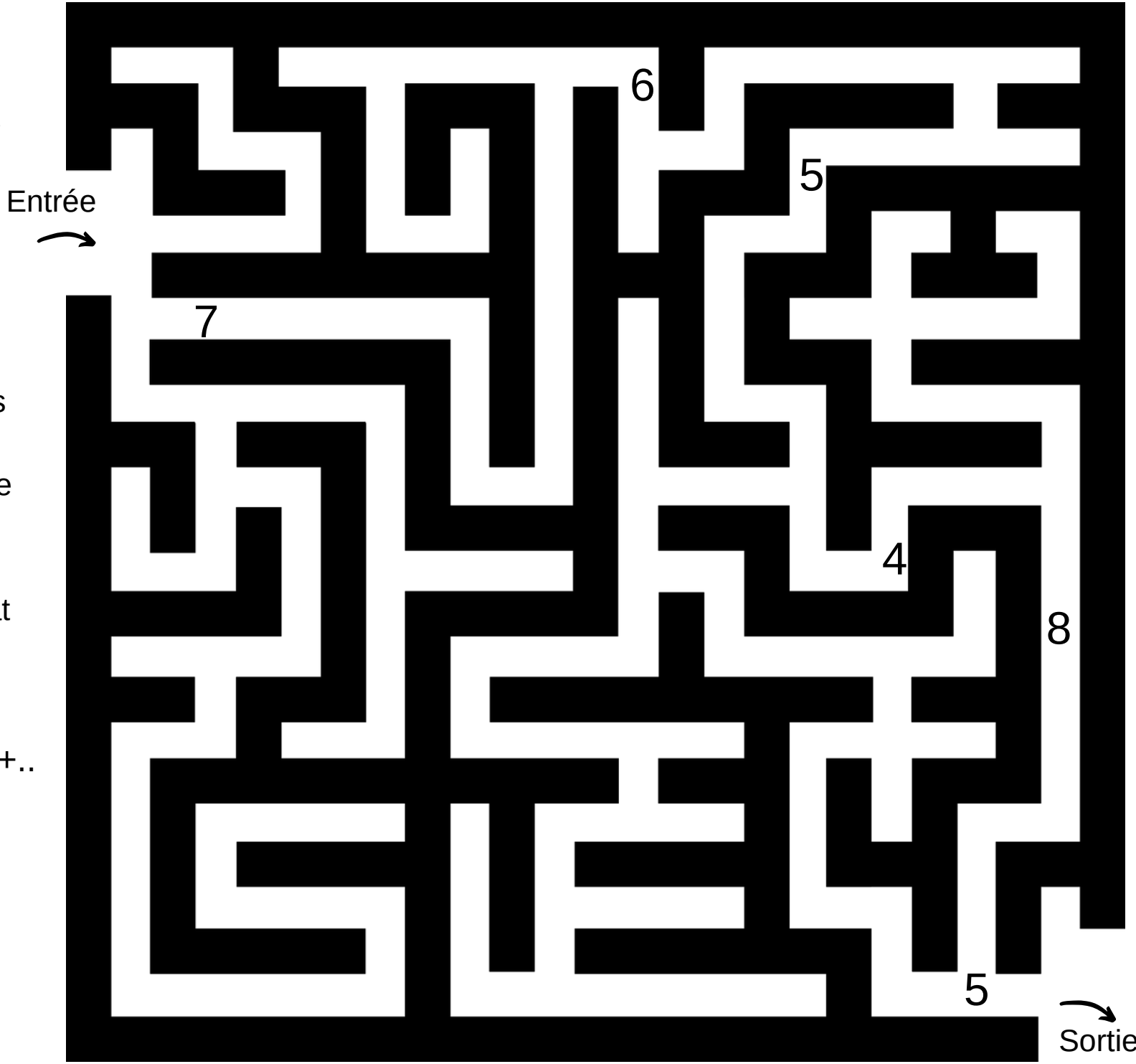

Trouve le chemin vers la sortie du labyrinthe.

Additionne les nombres que tu as croisés le long de ton parcours et note le résultat ci-dessous :

..+..+..+..+..+..
=...

Labyrinthe des additions

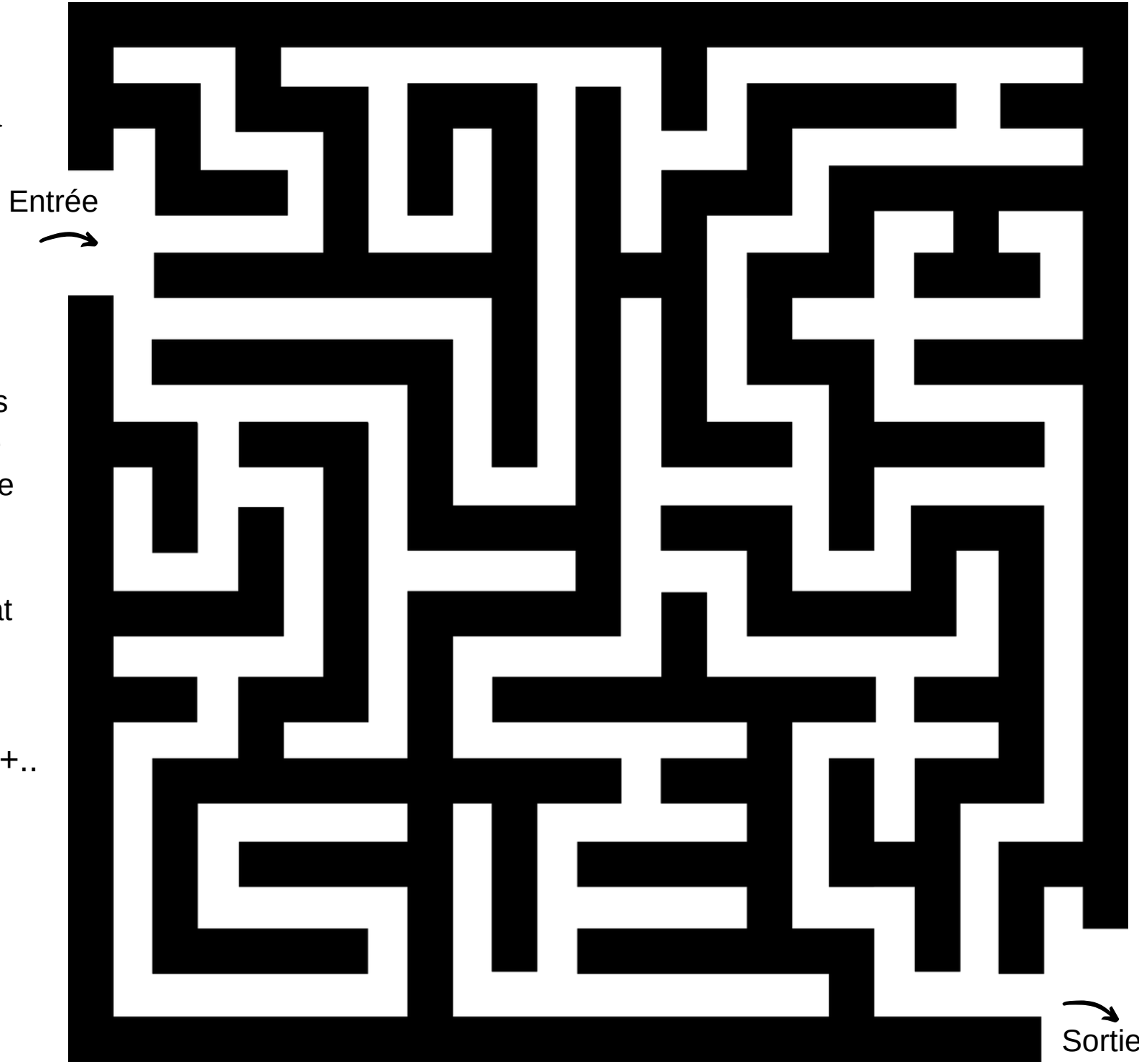

Trouve le chemin vers la sortie du labyrinthe.

Additionne les nombres que tu as croisés le long de ton parcours et note le résultat ci-dessous :

..+..+..+..+..+..
=...